Würfelbilder addieren — kleine Zahlen

Leicht

MA.1.A.3 1. Klasse

NAME _____ DATUM _____

SO FUNKTIONIERT ES
Du siehst zwei Würfel. Zähle die Augen von beiden zusammen und schreibe das Ergebnis in das Kästchen.

1 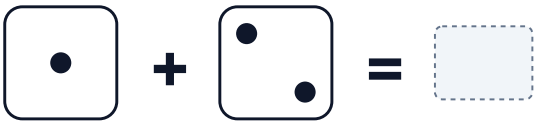

2 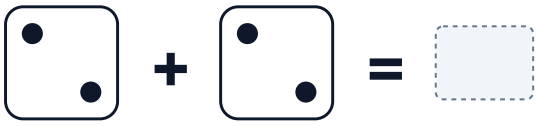

3 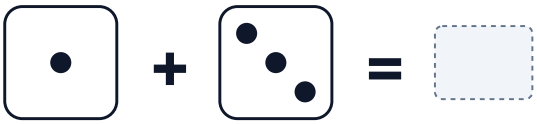

4 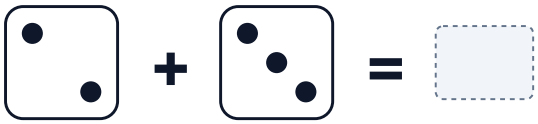

5 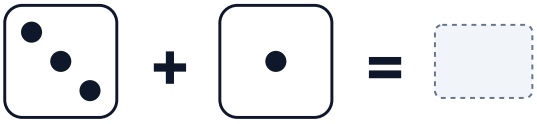

6 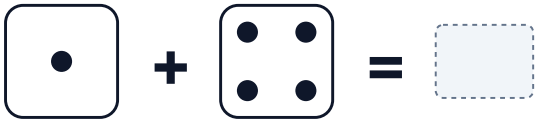

7 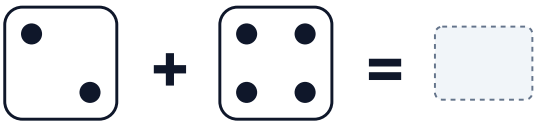

8 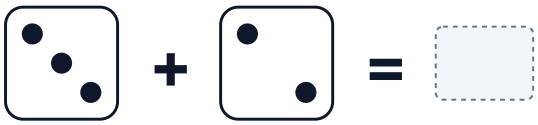

9 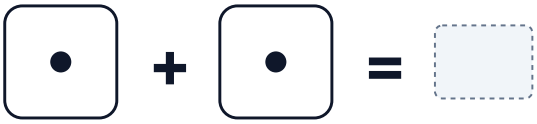

10 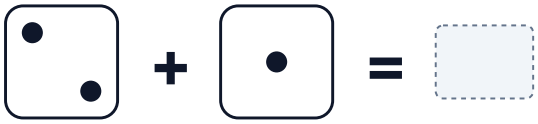

11 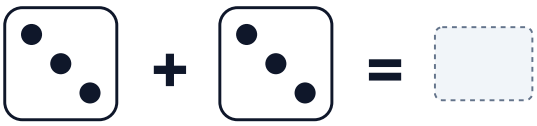

12 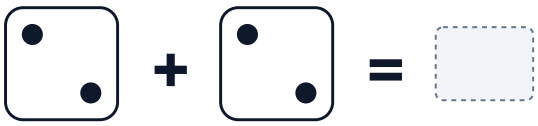

Lösungen

Würfelbilder addieren — kleine Zahlen

Leicht

1 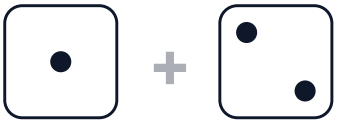 = 3

2 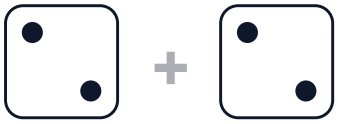 = 4

3 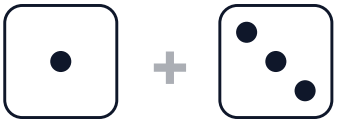 = 4

4 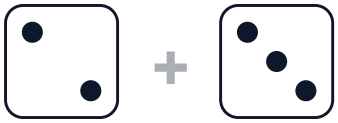 = 5

5 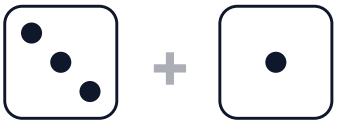 = 4

6 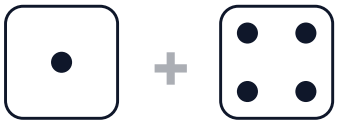 = 5

7 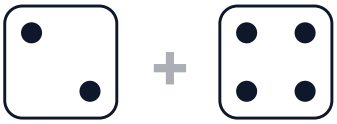 = 6

8 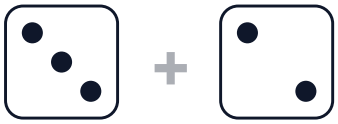 = 5

9 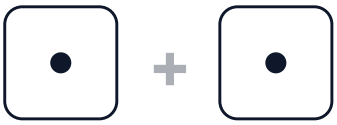 = 2

10 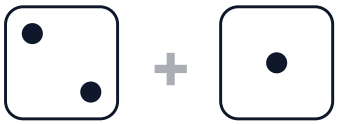 = 3

11 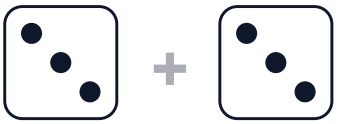 = 6

12 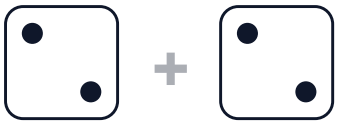 = 4